1.-

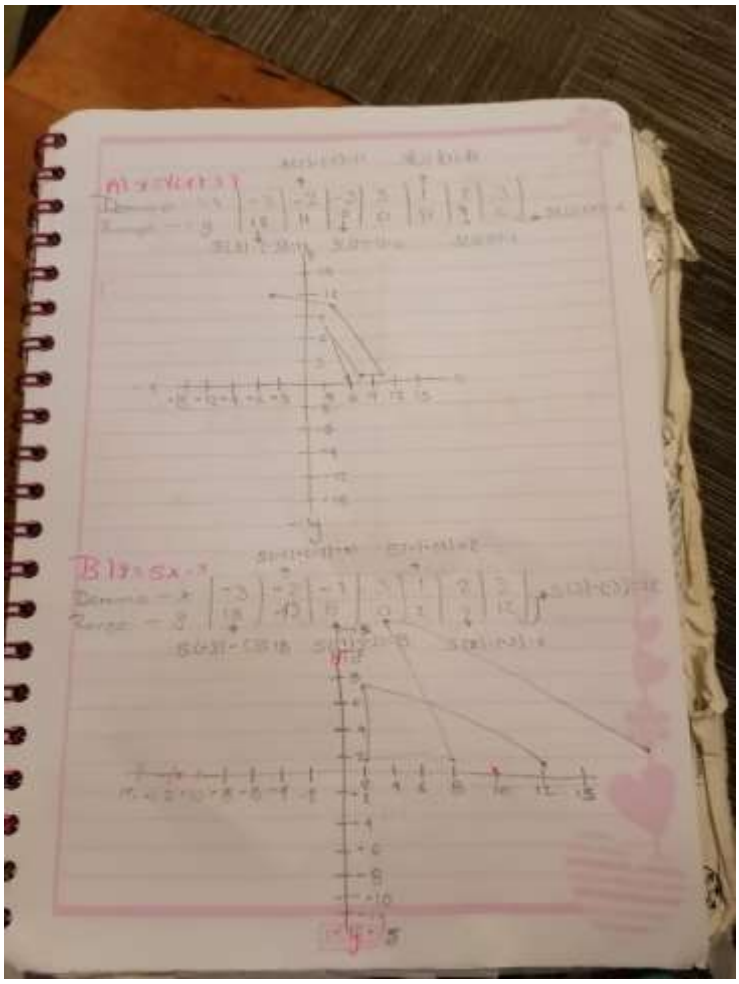

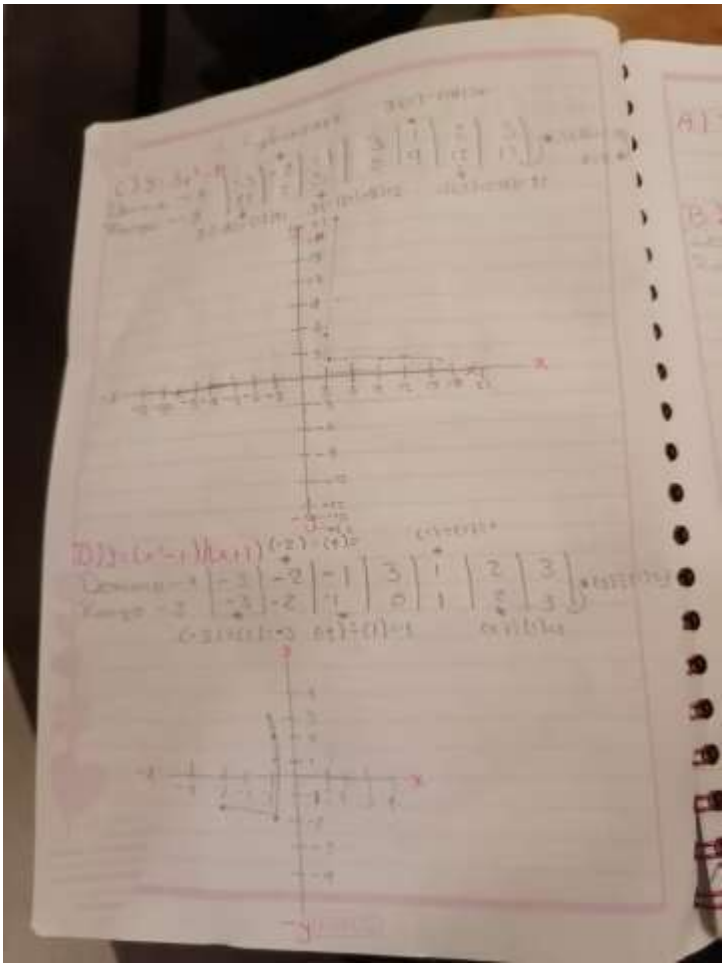

<u>INSTRUCCIONES</u>: Dadas las siguientes funciones encuentra la gráfica, el dominio y rango.

2.-

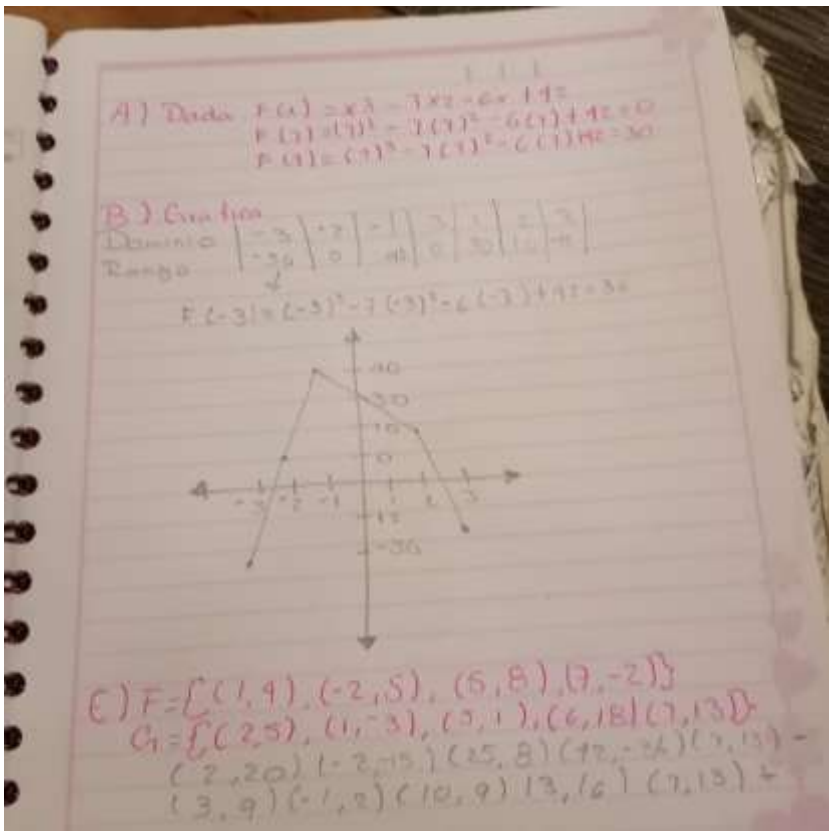

<u>INSTRUCCIONES</u>: Resuelve de forma clara y correcta las siguientes funciones.

3.- <u>INSTRUCCIONES:</u> Dadas las funciones F y G tales que; hallar:

A) F(x) = 3 x – 2 y G(x) = x2 + 4; hallar las ecuaciones para las funciones (F + G) y (F * G) indicando el dominio de cada función resultante.

B) F(x) = √(x +4) y G (x) = √(x – 1); hallar las ecuaciones para las funciones (F + G) y (F * G) indicando el dominio de cada función resultante.

C) F(x) = x3 + 1 y G(x) = 2x2; hallar las ecuaciones para las funciones (F + G) y (F * G) indicando el dominio de cada función resultante.